Рекомендации родителям (законным представителям) по реализации занятий в период карантина воспитанников старшего дошкольного возраста (5-6 лет)
с 12 по 15 мая 2020 года

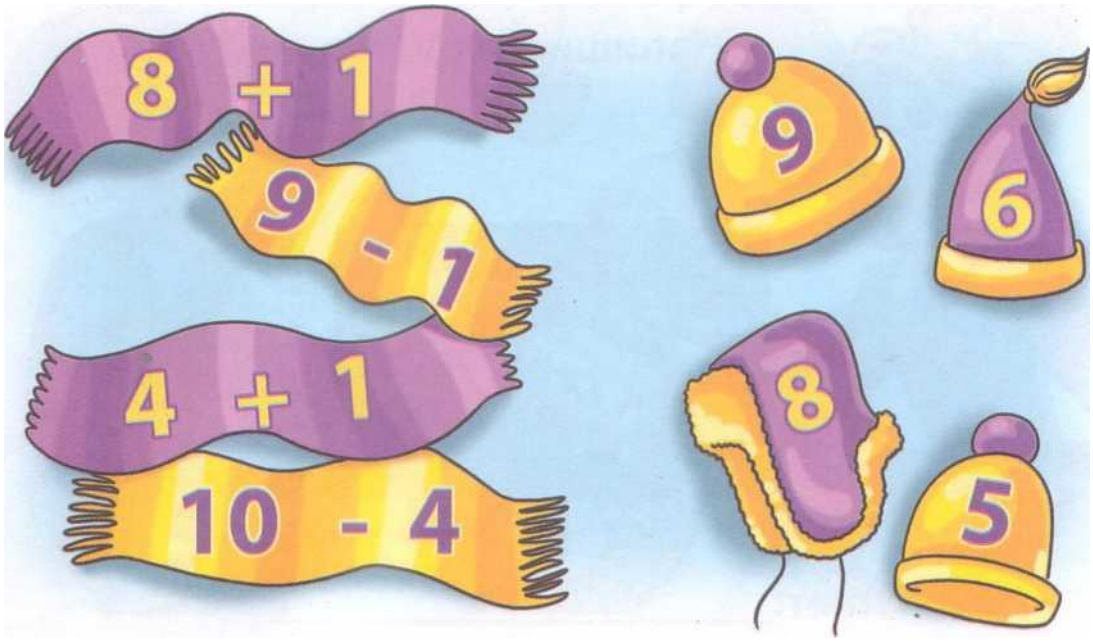

Каждый шарфик соедини с подходящей ему шапочкой.

В коробке было десять конфет. Четыре конфеты съела Маша, три конфеты съел Миша. Сколько конфет осталось в коробке?

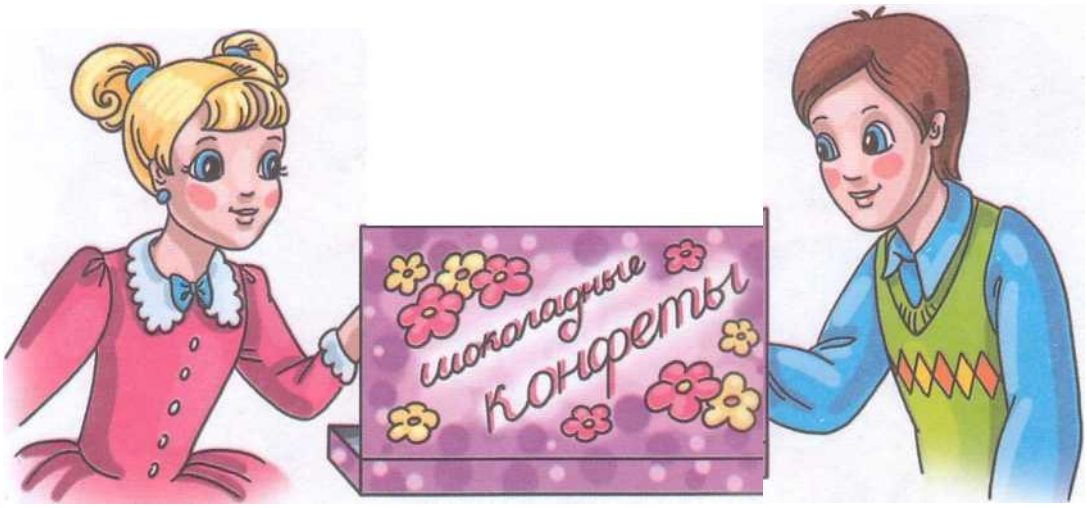

Каждый грибок положи в подходящую корзинку.

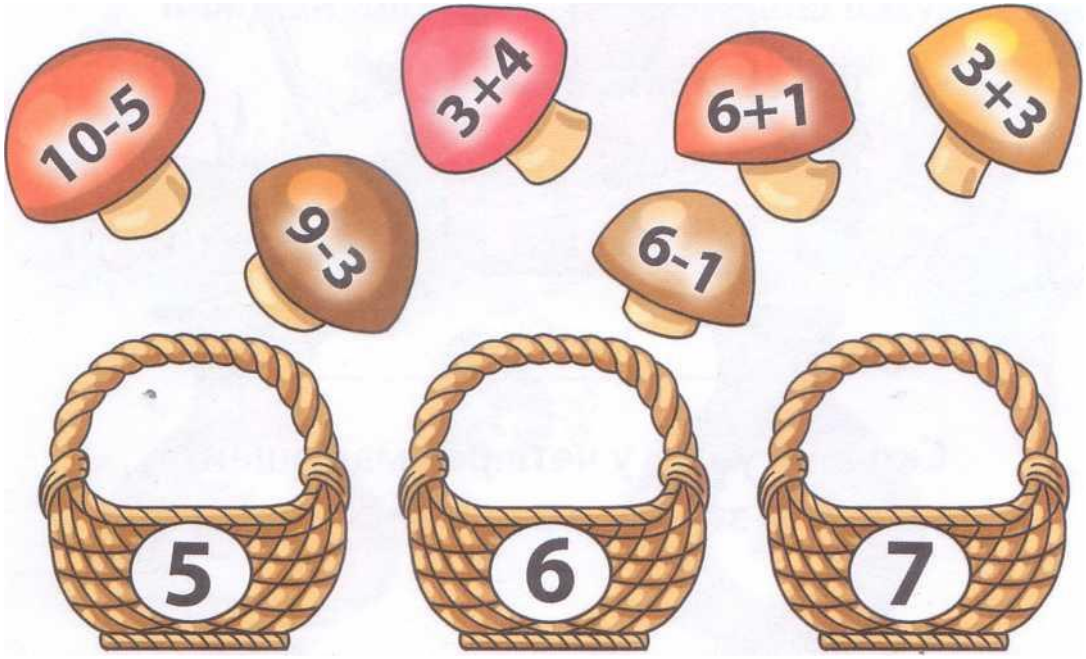

Напиши на крыше каждого домика число, на единицу большее номера домика.

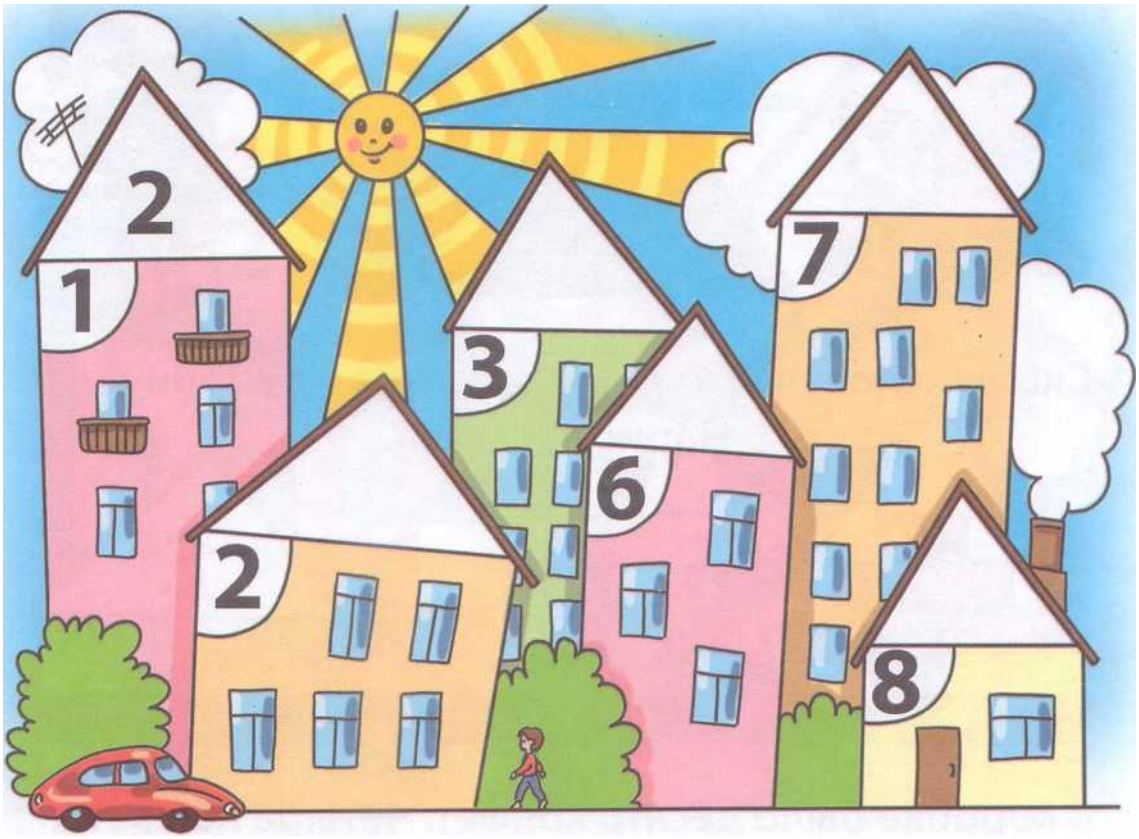

Напиши в окошках числа, которые являются их соседями.

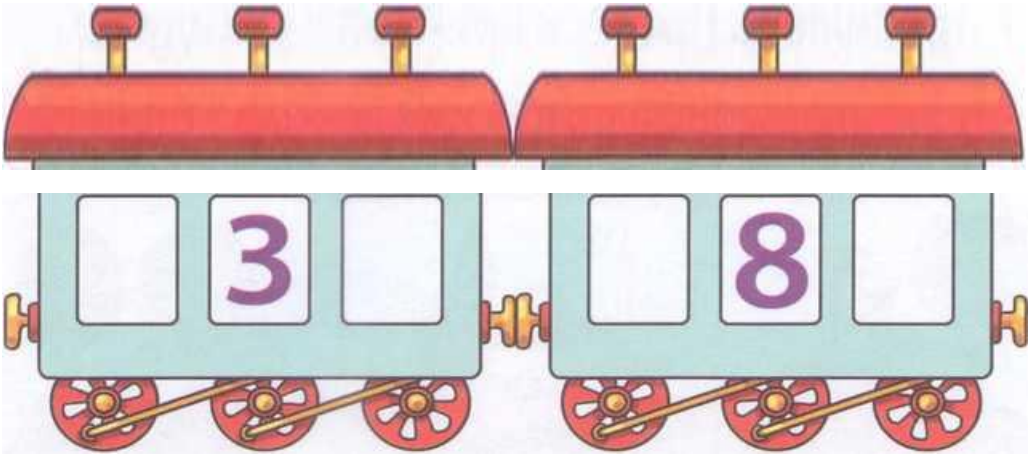

Помоги бабочке долететь до цветочка, если ей можно пролетать только в те ворота, сумма чисел которых равна семи.

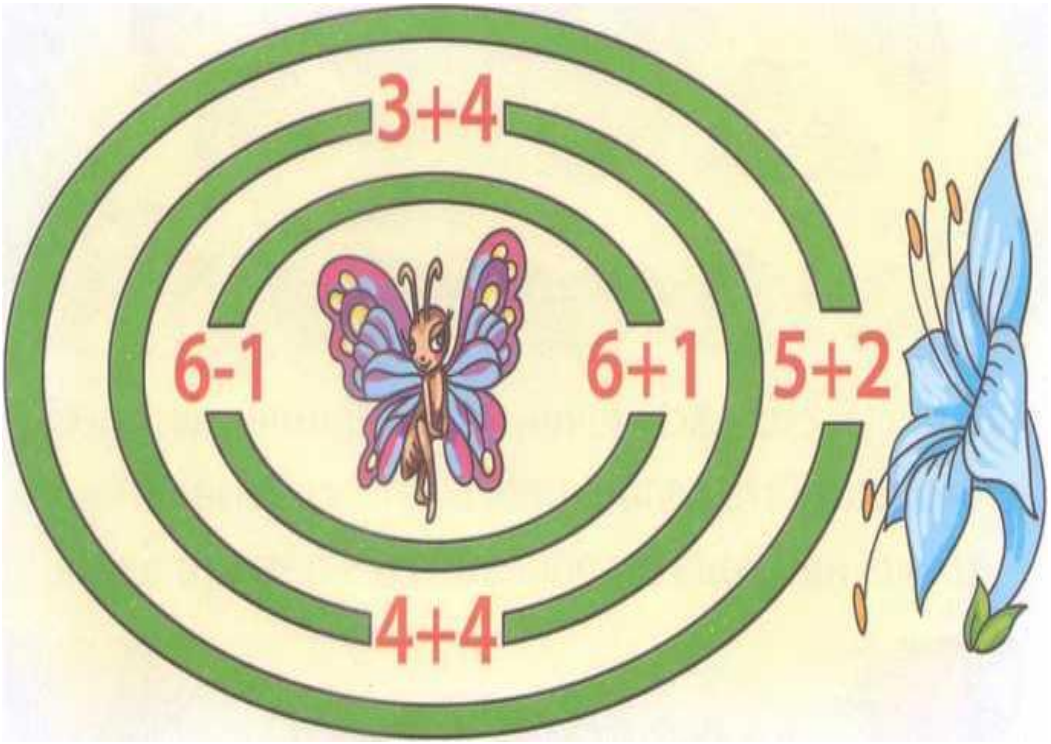

Зачеркни лишнее.

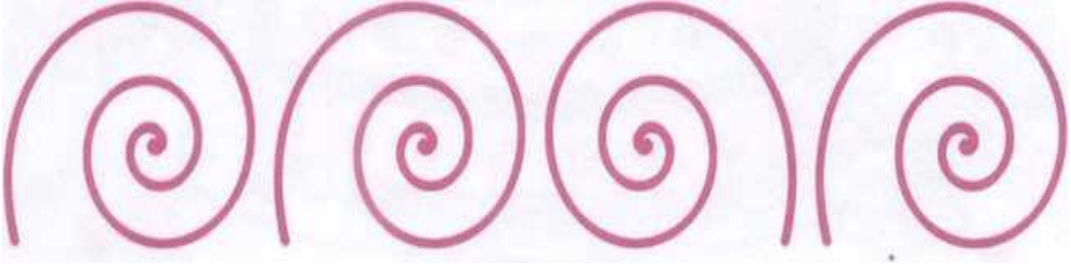

Рекомендации родителям (законным представителям) по реализации занятий в период карантина воспитанников старшего дошкольного возраста (5-6 лет)
с 18 по 22 мая 2020 года

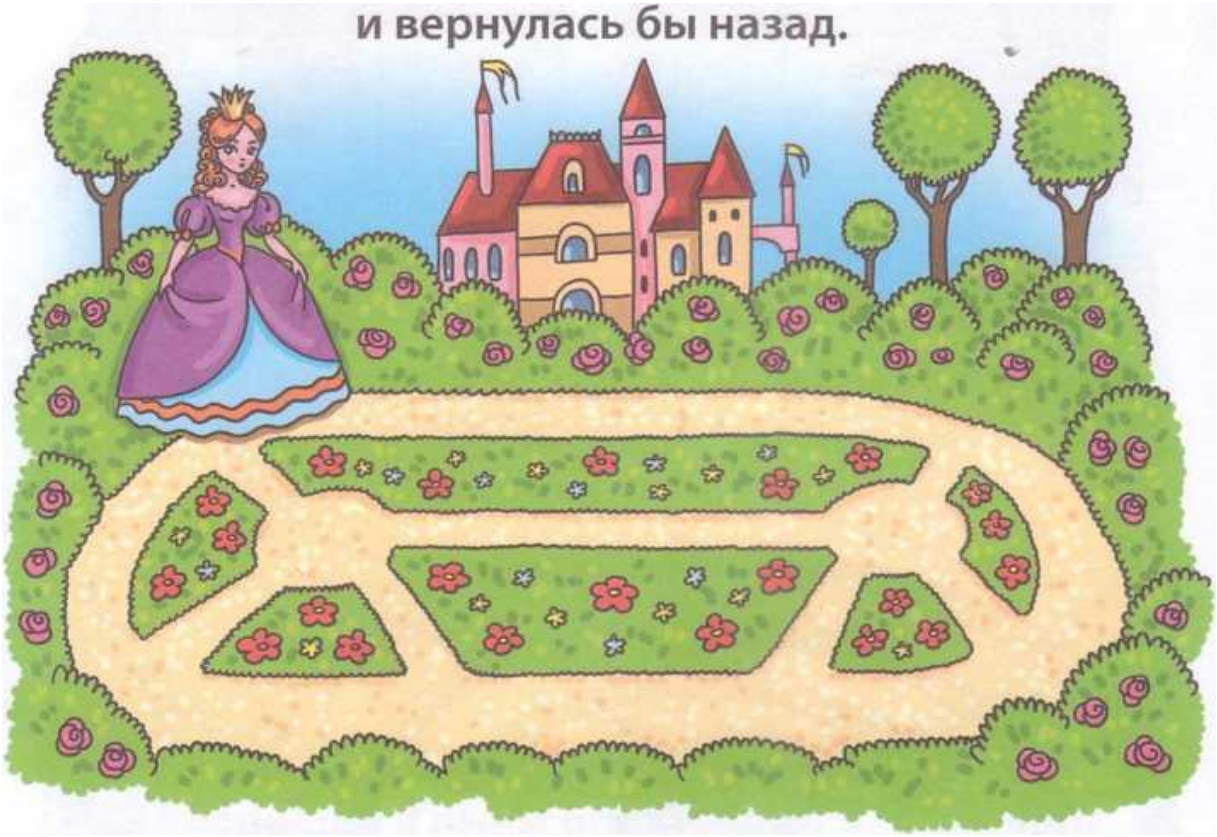

Принцесса решила обойти весь королевский сад. Но она не любит ходить по уже пройденным тропинкам. Проведи принцессу по саду так, чтобы она прошла по каждой дорожке один раз

Нарисуй столько свечей на праздничном торте, сколько Кате исполнилось лет, если известно, что она на 2 года старше своего 5-летнего брата.

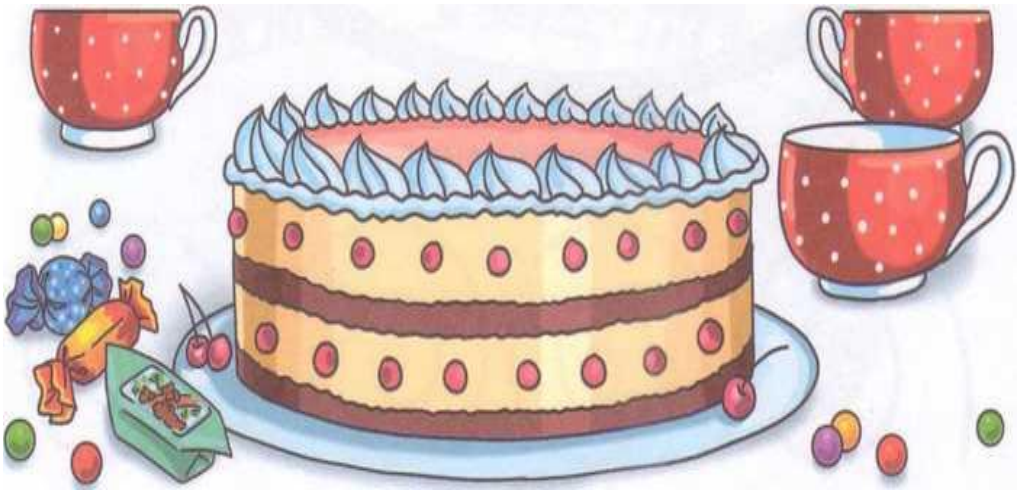

Как разрезать кольцо так, чтобы получилось

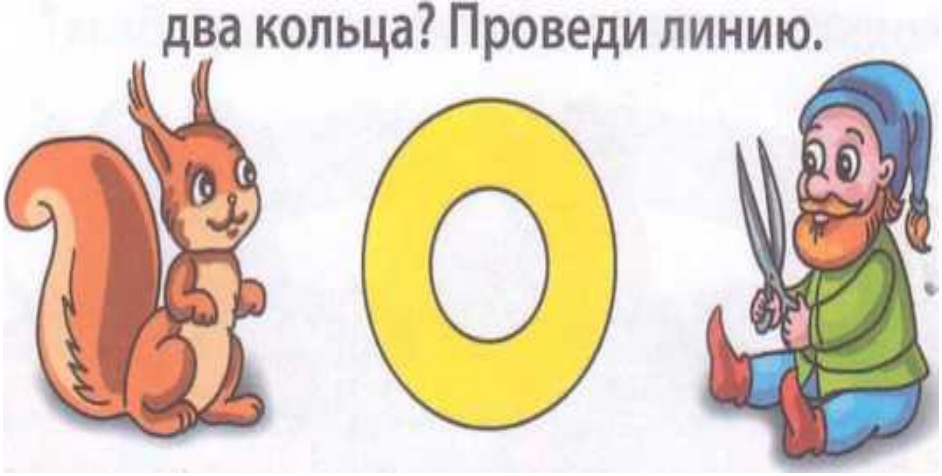

Каждая фигура обозначена своим номером. Расставь фигуры в таблице и раскрась их.

		3	1
	2	2	3
	1	3	2

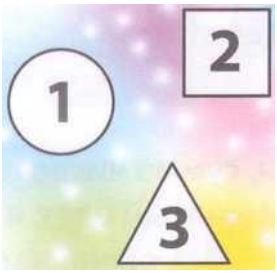

Реши примеры и скажи, какое место заняли звери в соревновании.

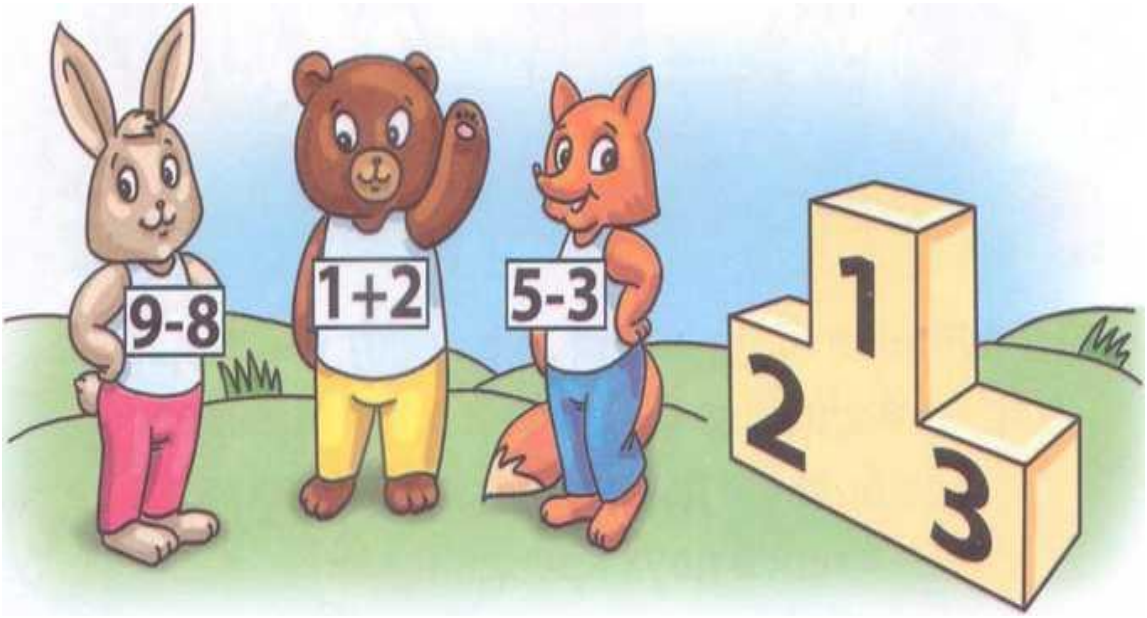

Одним карандашом можно раскрашивать только 3 мяча. Сколько понадобится карандашей, чтобы все мячи были раскрашены?

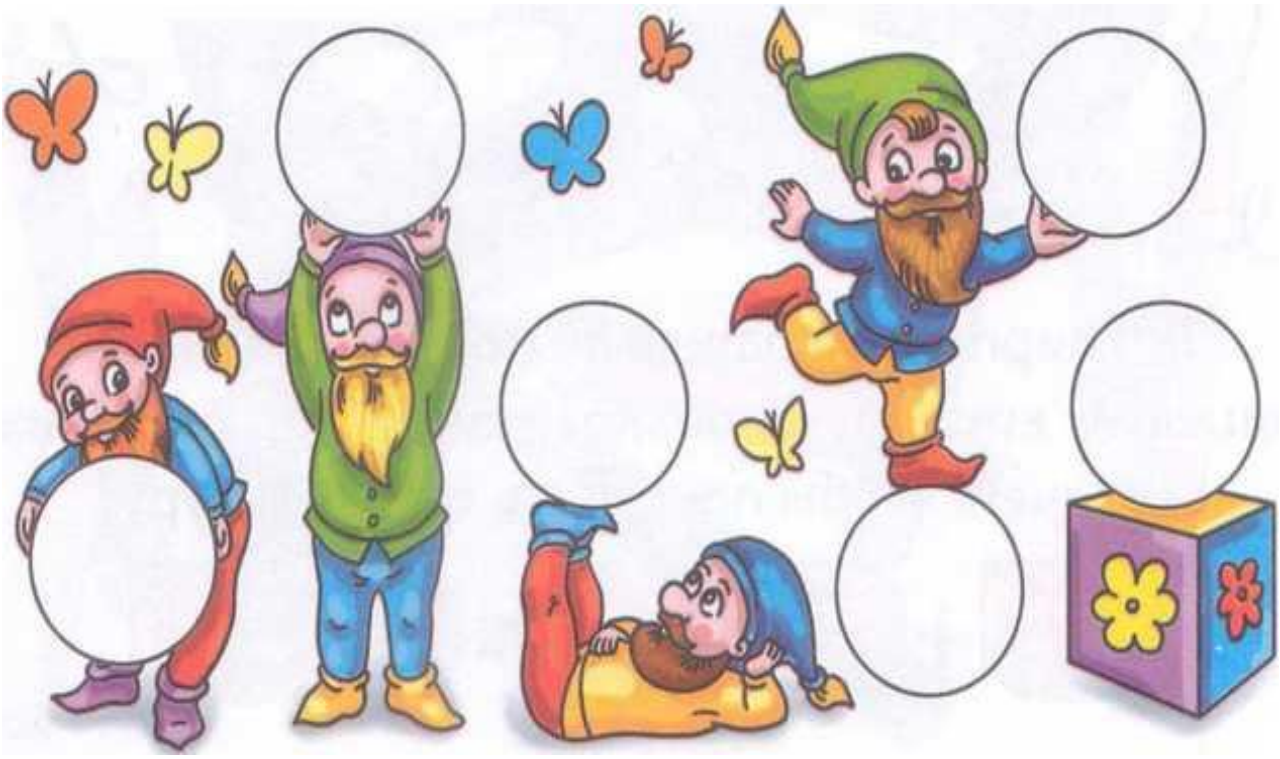

В сыре было три дырки. Мышка Микки сделала ещё две. Сколько дырок стало в сыре? Нарисуй

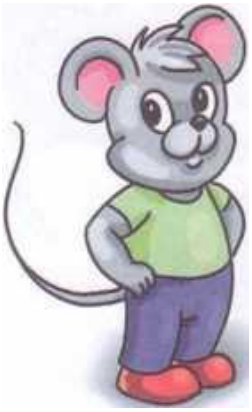

и запиши ответ.

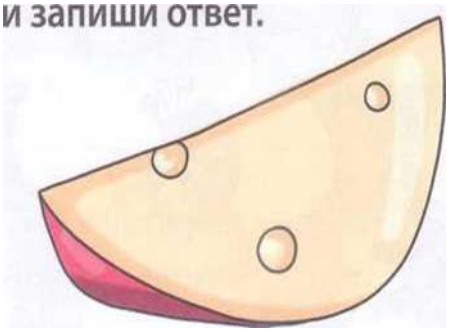